ФОНД ОЦЕНОЧНЫХ СРЕДСТВ ПО ДИСЦИПЛИНЕ
ПРИЕМ 2017 г.
ФОРМА ОБУЧЕНИЯ очная

Геодезическое обеспечение строительства нефтегазовых объектов

Направление подготовки/ специальность	**21.03.01 «Нефтегазовое дело»**		
Образовательная программа (направленность (профиль))	**Нефтегазовое дело**		
Специализация	**Бурение нефтяных и газовых скважин**		
Уровень образования	высшее образование – бакалавриат		
Курс	**1**	семестр	**1**
Трудоемкость в кредитах (зачетных единицах)	4		

И.о. зав. кафедрой – руководителя отделения на правах кафедры		И.А. Мельник
Руководитель ООП		О.В. Брусник
Преподаватель		Н.А. Антропова

2020 г.

1. Роль дисциплины «Литология» в формировании компетенций выпускника:

Код компетенции	Наименование компетенции	Результаты освоения ООП	Составляющие результатов освоения (дескрипторы компетенции)	
			Код	Наименование
ОПК (У)-5	Способность составлять и оформлять научно-техническую и служебную документацию	Р6	ОПК(У)-5.В1	Владеет навыками ведения и актуализации данных в профессиональной деятельности
			ОПК(У)-5.У1	Умеет читать технологические схемы, чертежи и техническую документацию в нефтегазовой отрасли
			ОПК(У)-5.З1	Знает технологическую и нормативную документацию в области геодезических изысканий
ПК-(У)-24	Способность планировать и проводить необходимые эксперименты, обрабатывать, в том числе с использованием прикладных программных продуктов, интерпретировать результаты и делать выводы	Р5	ПК(У)-24.В1	Владеет навыками экспериментальной деятельности при геодезических работах
			ПК(У)-24.У1	Умеет выбирать оптимальные методики для получения экспериментальной информации
			ПК(У)-24.З1	Системы координат в геодезии: географическую систему координат, систему плоских прямоугольных координат

2. Показатели и методы оценивания

Планируемые результаты обучения по дисциплине		Код индикатора достижения контролируемой компетенции (или ее части)	Наименование раздела дисциплины	Методы оценивания (оценочные мероприятия)
Код	Наименование			
РД-1	Решать комплекс геодезических задач по топографической карте	ОПК (У)-5 ПК-(У)-24	Общие сведения по геодезии, работа с топографической картой	Входной контроль, ИДЗ (РГР), ИДЗ (ЭК), тестирование, контрольная работа (рубежный контроль), семинар
РД-2	Получать и обрабатывать геодезические измерения	ОПК (У)-5 ПК-(У)-24	Геодезические инструменты. Геодезические съёмки и геодезические работы в	Входной контроль, ИДЗ (РГР), ИДЗ (ЭК), тестирование, контрольная работа (рубежный контроль),

			строительстве	реферат, доклад и презентация
РД -3	Решать специальные геодезические задачи	ОПК (У)-5 ПК-(У)-24	Геодезические съёмки, геодезические работы в строительстве	ИДЗ (РГР), тестирование, контрольная работа (рубежный контроль)

3. Шкала оценивания

Порядок организации оценивания результатов обучения в университете регламентируется отдельным локальным нормативным актом – «Система оценивания результатов обучения в Томском политехническом университете (Система оценивания)» (в действующей редакции). Используется балльно-рейтинговая система оценивания результатов обучения. Итоговая оценка (традиционная и литерная) по видам учебной деятельности (изучение дисциплин, УИРС, НИРС, курсовое проектирование, практики) определяется суммой баллов по результатам текущего контроля и промежуточной аттестации (итоговая рейтинговая оценка - максимум 100 баллов).

Распределение основных и дополнительных баллов за оценочные мероприятия текущего контроля и промежуточной аттестации устанавливается календарным рейтинг-планом дисциплины.

Шкала для отдельных оценочных мероприятий входного и текущего контроля

% выполнения задания	Соответствие традиционной оценке	Определение оценки
90%÷100%	«Отлично»	Отличное понимание предмета, всесторонние знания, отличные умения и владение опытом практической деятельности, необходимые результаты обучения сформированы, их качество оценено количеством баллов, близким к максимальному
70% - 89%	«Хорошо»	Достаточно полное понимание предмета, хорошие знания, умения и опыт практической деятельности, необходимые результаты обучения сформированы, качество ни одного из них не оценено минимальным количеством баллов
55% - 69%	«Удовл.»	Приемлемое понимание предмета, удовлетворительные знания, умения и опыт практической деятельности, необходимые результаты обучения сформированы, качество некоторых из них оценено минимальным количеством баллов
0% - 54%	«Неудовл.»	Результаты обучения не соответствуют минимально достаточным требованиям

Шкала для оценочных мероприятий экзамена

% выполнения заданий экзамена	Экзамен, балл	Соответствие традиционной оценке	Определение оценки

90%÷100%	18 ÷ 20	«Отлично»	Отличное понимание предмета, всесторонние знания, отличные умения и владение опытом практической деятельности, необходимые результаты обучения сформированы, их качество оценено количеством баллов, близким к максимальному
70% - 89%	14 ÷ 17	«Хорошо»	Достаточно полное понимание предмета, хорошие знания, умения и опыт практической деятельности, необходимые результаты обучения сформированы, качество ни одного из них не оценено минимальным количеством баллов
55% - 69%	11 ÷ 13	«Удовл.»	Приемлемое понимание предмета, удовлетворительные знания, умения и опыт практической деятельности, необходимые результаты обучения сформированы, качество некоторых из них оценено минимальным количеством баллов
0% - 54%	0 ÷ 10	«Неудовл.»	Результаты обучения не соответствуют минимально достаточным требованиям

4. Перечень типовых заданий

	Оценочные мероприятия	Примеры типовых контрольных заданий
1	Входной контроль к практическим занятиям	

Входной контроль по теме «Измерение горизонтальных углов теодолитом»

ВАРИАНТ 1

1. Вычислите значение правого горизонтального угла, приведите схему при КЛ

№ станции	№ точки	Отсчёты по горизонтальному угломерному кругу:		Горизонтальный угол	
		градусы	минуты	β	$\beta_{ср}$
1	6	122	23		
	2	339	45		
	6	243	52		
	2	101	13		

ВАРИАНТ 2

1. Вычислите значение правого горизонтального угла, приведите схему при КЛ

№ станции	№ точки	Отсчёты по горизонтальному угломерному кругу:		Горизонтальный угол	
		градусы	минуты	β	$\beta_{ср}$
3	2	42	16		
	4	277	38		
	2	354	27		
	4	229	50		

Вопросы входного контроля по теме «Топографические карты и планы, линейные измерения на них»

1. *Вставьте пропущенные цифры*

Чтобы при помощи циркуля-измерителя и нормального поперечного масштаба построить отрезок 98,8 м в масштабе

	Оценочные мероприятия	Примеры типовых контрольных заданий

1:2000, необходимо набрать на циркуле ___целых основания масштаба, _____десятых и _____сотых долей основания масштаба.

2. *Выберите верный ответ*

Численному масштабу 1:1000 соответствует именованный масштаб

- в 1 см 10 м
- в 1 см 100 м
- в 1 см 1000 м

3. *Напишите 1 пропущенное слово*

Уменьшенное обобщенное изображение в условных знаках на бумаге значительного по размеру участка Земли с учётом её сферичности называется_____.

4. *Выберите правильный ответ и подчеркните его*

Карты масштаба М 1:300000 относят к

- мелкомасштабным.
- среднемасштабным.
- Крупномасштабным.

Вопросы входного контроля по теме «Определение углов ориентирования по карте, пересчёт углов»

ВАРИАНТ 1

1. Определите истинный азимут по известным магнитному азимуту и склонению магнитной стрелки, сделайте чертёж

Ам	δ	Аг
6˚56′	+8˚14′	

2. Найдите магнитный азимут по известным истинному азимуту и склонению магнитной стрелки, сделайте чертёж

Аг	δ	Ам
357˚19′	+6˚55′	

3. Вычислите магнитный азимут по известным дирекционному углу, склонению магнитной стрелки и гауссову сближению меридианов, сделайте чертёж

α	δ	γ	Ам
24˚40′	09˚30′	+1˚30′	

	Оценочные мероприятия	Примеры типовых контрольных заданий
		Вопросы входного контроля по теме «Определение координат точек по карте» • Вспомните, что такое прямоугольные координаты (какие, что обозначают) • Определите прямоугольные координаты точки ○ 99,76 (кв. 6413) ($x = 6064{,}43км; y = 5313км + 110м = 5313.11км - 500км = -186880м.$) • Самостоятельно определите прямоугольные координаты точки ○ 134,1 (кв. 6711) ($x = 6067{,}09км; y = 5311км + 520м = 5311.52км - 500км = -188480м.$) • Определите объект по прямоугольным координатам точких = 6066,60км; y=-185,85 км ○ $x = 6067км - 400м = 6066{,}60км$ ○ $y = 5314км + 150м = 5314{,}15 - 500 = -185{,}85км$ ○ Ответ • Вспомните, что такое географические координаты (какие, что обозначают) • Определите географические координаты точки ○ 99,76 (кв. 6413) ($\varphi = 54°50'10$;λ=24°32'27). • Самостоятельно определите географические координаты точки ○ 134,1 (кв. 6711) ($\varphi = 54°51'.3$;λ=24°30'50). • Определите объект по географическим координатам точки($\varphi = 54°51'21{,}6$;λ=24°33'18). ○ Ответ - Силосная яма в кв 6614
2	Индивидуальные домашние задания (расчётно-графические работы)	**ИДЗ 1 «Решение задач по топографической карте (измерение отрезков, определение координат и углов)»** ***<u>1 вариант</u>*** 1. Измерить длины трёх любых отрезков по топографической карте с помощью поперечного масштаба 2. Определить координаты двух точек абсолютных высот 116,6 и 112,0 в квадрате 66\11 3. Определить по карте углы ориентирования ($Аг^п$, $Аг^о$, $\alpha^п$, $\alpha^о$, $r_г^п$, $r_г^о$, $r_\alpha^п$, $r_\alpha^о$) двух линий в квадрате 68/11 (157,7-154,9; 157,5-158,3); рассчитать $А_м$ и $r_м$ прямые и обратные для этих линий. 4. Решить задачу Дано: $r_м = 81°42'$:ЮЗ, $\gamma = -3°22'$, $\delta = -7°02'$; Рассчитать все углы ориентирования ***<u>2 вариант</u>***

	Оценочные мероприятия	Примеры типовых контрольных заданий

1. Измерить длины трёх любых отрезков по топографической карте с помощью поперечного масштаба
2. Определить координаты двух точек абсолютных высот 134,1 и 144,8 в квадрате 67\11
3. Определить по карте углы ориентирования ($Аг^п$, $Аг^о$, $\alpha^п$, $\alpha^о$, $r_г^п$, $r_г^о$, $r_\alpha^п$, $r_\alpha^о$) двух линий в квадрате 66/13 (108,0-102,8; 102,8-107,3); рассчитать $А_м$ и $r_м$ прямые и обратные для этих линий.
4. Решить задачу. Дано: $r_м = 81°42'$:СЗ, $\gamma = +3°22'$, $\delta = +7°02'$; Рассчитать все углы ориентирования

ИДЗ 3 «Обработка результатов теодолитной съёмки»

Студентам предлагается выполнить индивидуальное домашнее задание «Обработка результатов теодолитной съёмки». Исходные данные и руководство к выполнению работы содержатся в методических указаниях «Обработка полевых материалов теодолитной съёмки участка трассы магистрального трубопровода». Работа выполняется в три этапа:

1 Обработка полевого журнала измерений углов и линий теодолитного хода
2. Обработка ведомости вычисления координат вершин теодолитного хода
3. Построение плана теодолитной съёмки участка трассы магистрального нефтепровода

ИДЗ 4 «Обработка журнала технического нивелирования»

Вариант 17
Студент _____ *группа* _____

№ стан-ции	№ пикетов и плюс. точек	Отсчеты по рейкам, мм			Превышения, мм			Горизонт инструмента ГИ, м	Отметки точек, м
		задней з	передней п	промежут пр.	наблюден. h	средние $h_{ср.}$	исправл. $h^и$		
1	ПК0	1565	1028						178,799
	+42			2882					
	ПК1	6331	5795						
2	ПК1	0729	2896						
	+25			2317					
	ПК2	5501	7668						

	Оценочные мероприятия	Примеры типовых контрольных заданий

3	**ПК2**	**2330**	**0942**						
	+46			**2922**					
	+86			**2006**					
	ПК3	**7097**	**5710**						
4	**ПК3**	**1137**	**1102**						
	+60			**0202**					
	+72			**0230**					
	ПК4	**5906**	**5871**						**178,574**
		Σ з =	**Σ п =**		**Σh =**	**Σh ср.=**			
		Σ з - Σ п							

Σ з - Σ п = мм;
h трассы ист .= мм;
fh = мм;
Δ fh = мм .

Вариант 1
Студент _____ группа _____

№ стан -ции	№ пикетов и плюс. точек	Отсчеты по рейкам, мм			Превышения, мм			Горизонт инструмента ГИ, м	Отметки точек, м
		задней з	передней п	промежут пр.	наблюден. h	средние h ср.	исправл. h"		
1	**ПК0**	**2681**	**1290**						**179,644**
	+64			**2370**					
	ПК1	**7452**	**6060**						
2	**ПК1**	**0300**	**2706**						
	+25			**2317**					
	+75								
	ПК2	**5070**	**7474**						

	Оценочные мероприятия	Примеры типовых контрольных заданий

3	**ПК2**	**1157**	**0903**						
	+30			**2922**					
	+70			**2006**					
	ПК3	**5926**	**5670**						
4	**ПК3**	**2346**	**0410**						
	x	**7115**	**5177**						
5	**x**	**2454**	**0560**						
	ПК4	**7225**	**5327**						**182,698**
		Σ з =	**Σ п =**		**Σh =**	**Σh ср.=**			
		Σ з - Σ п							

Σ з - Σ п = мм;
h трассы ист .= мм;
fh = мм;
Δ fh = мм .

ИДЗ 5 по теме «Проектирование горизонтальной строительной площадки с нулевым балансом земляных работ» (группа 2Б92)

Выполните расчётно-графическую работу "Проектирование горизонтальной строительной площадки с нулевым балансом земляных работ". Для этого:
1. Рассчитайте дирекционный угол линии А.
2. Рассчитайте фактические отметки земли для своего варианта (из результатов нивелирования).
3. Определите проектную высоту.
4. Постройте чертёж, на который вынесите результаты расчётов.
5. Нанесите на чертёж линию нулевых работ, рассчитав точки нулевых работ.
6. Вычислите площадь секторов, пронумеровав их.
7. Вычислите объёмы срезки и подсыпки грунта, округлите до целых метров и впишите в сектора.
8. Оформите "План земляных масс" и подсчитайте баланс земляных работ в табличке под чертежом.
9. Составьте пояснительную записку, в которой кратко опишите этапы вашей работы. Сделайте ссылки на чертежи, выполненные вами в ходе работы. Чертежи начертите в графическом редакторе (предпочтительнее), либо сканируйте и вставьте в текст в виде рисунков. Не забудьте титульный лист.
При выполнении заданий воспользуйтесь методическими указаниями и дополнительными материалами.

	Оценочные мероприятия	Примеры типовых контрольных заданий
		Ответ вышлите в виде файла. **ИДЗ 5 по теме «Геодезические работы при определении осадки резервуаров» (группа 2Б91)** Выполните расчётно-графическую работу " Геодезические работы при определении осадки резервуаров ". Для этого выполните следующие задания: 1. Начертите исполнительную схему нивелирования окрайки резервуара. 2. Внесите данные в табл. 1.2 и обработайте журнал регистрации нивелирных отметок. 3. Заполните итоговый журнал обследования окрайки резервуара - табл. 1.3. 4. Начертите график отклонения от горизонтали наружного контура днища резервуара. 5. Заполните ведомость измерения горизонтальных углов - табл. 2.1. 6. Вычислите предельные отклонения стенки резервуара по каждому поясу. 7. Заполните итоговую табл. 2.3 (Отклонения образующей стенки резервуара от вертикали). 8. Вычертите график отклонения от вертикали образующей № X. 9. Согласно примеру (рис. 2.4 МУ) начертите горизонтальную проекцию отклонений от вертикали верхнего пояса корпуса резервуара. 10. Проведите анализ отклонений образующих стенки резервуара перед гидравлическим испытанием При выполнении работы воспользуйтесь методическими указаниями МУ_Деформация резервуаров и вспомогательными материалами. Ответ вышлите в виде файла (файлов). **Приёмка ИДЗ (расчётно-графических работ) проводится с защитой. Ниже приведены вопросы при защите РГР «Обработка результатов теодолитной съёмки»** **Вопросы по защите ИДЗ «Обработка результатов теодолитной съёмки»** **Обработка полевого журнала** a. Как рассчитать горизонтальный угол b. Как составить схему измерения горизонтального угла при круге лево c. Как рассчитать вертикальный угол d. Как рассчитать горизонтальное проложение e. Как измерить расстояние дальномером f. Как рассчитать дальномерное расстояние **Обработка ведомости вычисления координат**

	Оценочные мероприятия	Примеры типовых контрольных заданий
		g. Что такое невязка углов измеренная h. Что такое угловая поправка i. Как рассчитать дирекционный угол последующей стороны j. Как рассчитать румб k. Что такое невязка приращений l. Геометрический смысл невязки по x m. Геометрический смысл невязки по y **Вычерчивание плана теодолитной съёмки** n. Как построить координатную сетку o. Как оцифровать координатную сетку p. Как вынести координаты точек q. Как построить реку (вынести на план с абриса) r. Как вынести ЛЭП s. Как вынести контур березняка справа
3	ИДЗ по Электронному курсу	**ИДЗ Составление «Эссе-конспекта» по теоретическому материалу** Вам предлагается выполнить индивидуальное домашнее задание (ИДЗ) в виде **эссе-конспекта** научно-популярного характера (содержания). Выполнение ИДЗ необходимо для закрепления теоретических знаний по вопросам, изучаемым в Модуле 1. **Тему эссе-конспекта** выберите самостоятельно из списка предложенных вопросов для своей группы здесь. Ответить нужно на один вопрос. **Что собой представляет произведение в жанре эссе смотрите по ссылке.** Для выполнения ИДЗ необходимо подобрать литературу, найти ответ на один выбранный вами вопрос и оформить ответ в виде эссе-конспекта научно-популярного содержания. Оформление эссе-конспекта производится согласно требованиям: **Порядок оценки эссе** Работа не оценивается, если не носит самостоятельного характера и не соответствует требованиям, изложенным в задании. **Максимальная оценка: 3** балла **Критерии оценивания** задания смотрите здесь. **Эссе-конспект должен быть представлен на проверку в электронном виде.** **Имя файла -** фамилия автора. **Отправьте выполненное задание** преподавателю на проверку. Для этого выполните следующие шаги:

	Оценочные мероприятия	Примеры типовых контрольных заданий
		• в нижней части страницы, нажмите кнопку "Добавить ответ на задание"; • в поле "файлы" загрузите ваш файл с эссе; • нажмите кнопку "Сохранить"; • для окончательной отправки отчета, нажмите кнопку "Отправить на проверку". Если задание выполнено неверно, преподаватель отмечает ошибки и открывает следующую попытку для студента. В этом случае студент должен исправить ошибки и вновь прикрепить работу для повторного рецензирования. **Вопросы-темы для «Эссе-конспекта»** • 1.Предмет изучения геодезии • 2.Картографические проекции • 3.Магнитные полюса Земли • 4.Ученые –геодезисты • 5.Картографические условные знаки • 6.Ориентирование линий по карте • 7.Способы определения площадей участков на карте • 8.Единицы измерений, применяемые в геодезии • 9.Классификация погрешностей измерений • 10. Назначение государственных геодезических сетей и др. **ИДЗ «Составление и решение кроссвордов»** Для выполнения задания вы должны составить свой кроссворд, а затем решить кроссворд однокурсника. Цель - закрепление знаний тем Модуля 2, умение грамотно формулировать вопросы для профессиональных терминов. Составив кроссворд, вы сможете лучше усвоить тему, закрепить и повторить понятия и термины. **Алгоритм составления кроссворда:** 1. Внимательно прочитайте теоретический материал по всем темам Модуля 2. 2. Выпишите в рабочую тетрадь 10-15 терминов по материалу одной из четырех лекций. 3. Четко сформулируйте ответ на каждый термин, лаконично, профессиональным языком. 4. Зайдите на сайт http://LearningApps.org/ 5. Оформите кроссворд

	Оценочные мероприятия	Примеры типовых контрольных заданий
		6. В качестве ответа на задание пришлите ссылку на составленный кроссворд. **За составление кроссворда студент получает 1 балл при условии выполнения следующих критериев**: 1. Количество слов в кроссворде 10-15. 2. Корректность сформулированных заданий. 3. Соответствие заданной тематике. Если кроссворд не соответствует критериям, то преподаватель в отзыве сообщает студенту о необходимости его доработки. **Алгоритм решения кроссворда однокурсника**: 1. После того, как ваш кроссворд будет оценен преподавателем, вам будет выслана ссылка на файл с кроссвордом сокурсника. 2. Решите кроссворд однокурсника. 3. Сделайте скрин решенного кроссворда и пришлите его в качестве ответа 4. Оцените кроссворд согласно критериям оценки кроссворда, приведённым выше. За решение и оценивание кроссворда однокурсника вы получаете ещё 1 балл. Всего за выполнение задания вы получаете 2 балла!
4	Тестирование	**Модуль1. Вопросы:** 1. К исходным геодезическим датам относятся следующие параметры эллипсоида: Выберите один или несколько ответов: Толщина земной коры Малая полуось Большая полуось Разность полуосей 2. Какова долгота западного меридиана зоны 5 зональной системы плоских прямоугольных координат Гаусса-Крюгера 3. Воображаемая линия, образуемая секущей плоскостью, проходящей через ось вращения Земли и точку на уровенной поверхности, называется Выберите один или несколько ответов: ☐ а. меридиан

	Оценочные мероприятия	Примеры типовых контрольных заданий
		b. параллель c. меридианом d. параллелью e. отвесной линией 4. Румб дирекционного угла 343º равен СЗ: 5. В какой четверти плоской прямоугольной системы координат на следующей схеме расположена линия АВ? 6. Выберите правильный ответ Укажите значение уклона i линии между горизонталями через точку В по данным схемы в процентах. Сечение рельефа через 5 м. Масштаб 1:5000 Выберите один ответ. 1. 7,4% 2. 6,2% 3. 8,3% 4. 3,8% 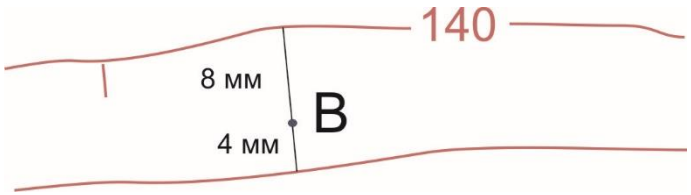 7. **Модуль 2. Вопросы:** 1. Установите правильную последовательность выполнения поверки теодолита, когда ось “И-И1” цилиндрического уровня горизонтального круга должна быть перпендикулярна к вертикальной оси “Z-Z1” прибора А. Расположить алидаду прибора таким образом, чтобы ось проверяемого уровня была параллельна двум подъемным винтам и привести этими винтами пузырек уровня в нуль-пункт

	Оценочные мероприятия	Примеры типовых контрольных заданий
		Б. Взять отсчет по лимбу, повернуть алидаду точно на 180°. Если пузырек уровня остался в ноль-пункте или отклонился от него не более, чем на одно деление, – условие выполнено. И т.д. 2. Прямая, проходящая через центры всех линз, называется _____осью трубы. Выберите один ответ: горизонтальной вертикальной оптической визирной геометрической 3. На рисунке приведена принципиальная схема теодолита. Какая часть прибора обозначена под цифрой 1 ? 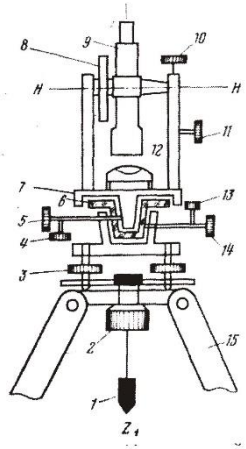 4. Выберите правильный ответ Как называется поверка, порядок выполнения которой приведён ниже: 1. Привести вертикальную ось прибора в отвесное положение. 2. На расстоянии 5...10 метров от прибора подвесить отвес. 3. Навести вертикальную нить прибора на нить отвеса. 5. На рисунке изображена схема измерения _____угла 6. Чему равен правый по ходу горизонтальный угол в первом полуприёме (при КЛ), если при его измерении получены следующие отсчёты:КЛ7=121°58′; КЛ2=6°34′; КП7=301°59′; КП2=186°32′? Теодолит стоит на станции 1. 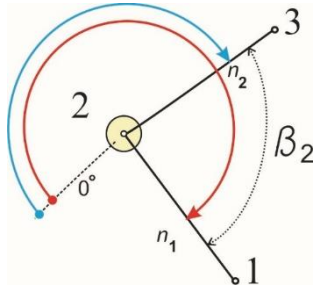 7. Как называется теодолитный ход, приведенный на рисунке, по форме?

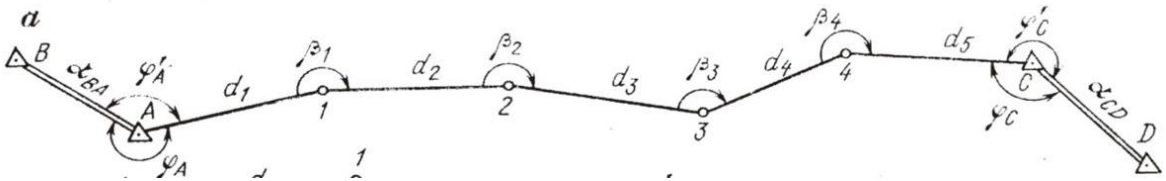

	Оценочные мероприятия	Примеры типовых контрольных заданий

Выберите один ответ:

разомкнутым
диагональным
висячим
замкнутым

8.

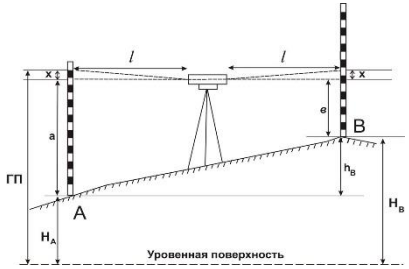

Схема какого нивелирования приведена на рисунке ?

Выберите один ответ:

тригонометрического
геометрического "вперёд"
барометрического
гидростатического
геометрического "из середины"

9. Напишите пропущенное слово

На участках трассы с большими уклонами, когда нивелирование двух соседних пикетов с одной станции оказывается невозможным вследствие ограниченной длины реек, нивелируют через _____ точки .

Ответ:

10. Как называется этап теодолитной съёмки, когда подбирают и изучают имеющиеся в наличие картографические материалы и географические описания района будущей съёмки; намечают теодолитные ходы и т.п. ?

	Оценочные мероприятия	Примеры типовых контрольных заданий
		Выберите один ответ. ○ 1. Подготовительные работы ○ 2. Создание съёмочного обоснования ○ 3. Камеральная обработка результатов полевых измерений и построение планов или карт ○ 4. Съёмка ситуации ○ 5. Рекогносцировка
5	Контрольная работа (Рубежныйконтроль)	**Рубежный контроль 1** Билет 1 1. Топографические карты и планы 2. Рассчитайте крутизну ската по карте М 1:25000, если заложение горизонталей составляет 4 мм. Высота сечения рельефа – 5 м. Билет 2 1. Географическая система координат на топографических картах 2. Точка **М** находится внутри замкнутой горизонтали с отметкой 158 м. Отметка характерной точки (вершина) – 158,9 м. Найдите абсолютную отметку точки **М**, если высота сечения рельефа – 1 м; расстояние от характерной точки до горизонтали – 12 мм, расстояние от точки, отметку которой нужно определить, до ближайшей горизонтали по карте – 5 мм. Приведите схему. Билет 3 1. Масштабы топографических карт и планов 2. Точка **М** находится между горизонталями с отметками 125 и 127, 5 м. Найдите абсолютную отметку этой точки, если заложение ската – 25 мм, расстояние от точки, отметку которой нужно определить, до ближайшей горизонтали (125 м) – 5 мм. Приведите схему. Билет 4 1. Графические масштабы 2. Рассчитайте длину линии на местности, если длина этой же линии на плане масштаба 1:5000 равна 5,30 см, а высотные отметки точек начала и конца линии соответственно равны 98 м и 76 м. Приведите схему. Билет 5 1. Ориентирование линий в географической системе координат 2. Длина линии, измеренная на местности рулеткой, составила 270 м. Определить длину этой линии на плане масштаба 1:1000, если крутизна ската равна 20 %.

	Оценочные мероприятия	Примеры типовых контрольных заданий
		Рубежный контроль № 2 Билет №1 1. Выполнение принципа «контроль на всех этапах» при камеральной обработке теодолитной съёмки 2. Вычислите дирекционный угол и румб стороны 2-3 теодолитного хода, если азимут магнитный предыдущей стороны 1-2 равен 62°13', сближение 3°24' и склонение 6°17' меридианов западные, а $\beta_{примычной}$ на точке 2 правый – 85°17'. Сделайте чертеж. Билет №2 1. Выполнение принципа «контроль на всех этапах» при прокладке теодолитного хода 2. Вычислите угловую невязку замкнутого теодолитного хода и сравните ее с допустимой, если измеренные углы равны (теодолит 2ТЗО): β_1 = 91°23'15", β_2 = 70°24'45", β_3 = 123°07'00", β_4 = 75°08'25". Билет №3 1. Опишите последовательность измерения линии землемерной лентой 2. Вычислите поправленные углы замкнутого теодолитного хода, если измеренные углы равны: β_1= 127°15', β_2 = 39°18', β_3 = 118°15', β_4=75°11'. Билет №4 1. Поверки нивелира 2. Вычислите отчет по нивелирной рейке, стоящей в конце линии с уклоном - 8 ‰, если горизонтальное проложение линии 60 м, а отсчет по рейке в начале линии 0252. Сделайте чертеж. Билет №5 1.Каким способом допустимая линейная невязка распределяется в вычисленные приращения? 2. Рассчитайте горизонтальное проложение линии, измеренное нитяным дальномером теодолита, если коэффициент нитяного дальномера равен 100, отсчеты по вертикально стоящей на конце линии рейке, взятые по нижней и верхней дальномерным нитям, равны 2892 и 2035, а угол наклона линии местности - 30°. Сделайте чертеж.
6	Семинар	Вопросы на семинар: 1. Правила Гаусса 2. Виды геодезических измерений

	Оценочные мероприятия	Примеры типовых контрольных заданий
		3. Виды ошибок при измерении физических величин 4. Свойства случайных ошибок 5. Количественные характеристики точности результатов измерений 6. Абсолютная ошибка 7. Средняя квадратическая погрешность 8. Предельная погрешность 9. Относительная погрешность 10. Общие сведения о геодезических сетях 11. Методы построения государственных геодезических сетей 12. Государственная плановая геодезическая сеть 13. Государственная высотная геодезическая сеть 14. Закрепление и обозначение на местности пунктов геодезических сетей 15. Номенклатура и разграфка карт 16. Номенклатура и разграфка планов
7	Реферат	Тематика рефератов: 1. Журнал технического нивелирования в Excel. 2. Государственная высотная геодезическая сеть. 3. Нивелирование площадок (по квадратам). Журнал нивелирования. 4. Программа для обработки ведомости теодолитного хода в Excel. 5. Современные угломерные приборы. 6. GPS-приборы. 7. Способы подсчёта объёмов земляных тел. 8. Способы определения площадей участков на местности. 9. Геодезические программы в Excel. 10. Создание топопланов в картографической программе. 11. Работа в Autocad, создание схем теодолитного хода. Построение топопланов. 12. Работа в программе Пифагор. 13. Обработка результатов в Credo dat. 14. Съёмка подземных коммуникаций. Методы, приборы. 15. Обновление топографических карт и планов. 16. Съёмка и нивелирование водоёмов. 17. Топографическая съёмка шельфа. 18. Нивелирование через реки и овраги. 19. Современная Государственная геодезическая сеть.

	Оценочные мероприятия	Примеры типовых контрольных заданий
		20. Другие темы по согласованию с преподавателем
8	Доклад и Презентация	На второй конференц-неделе студент может (по желанию) выступить с докладом и презентацией по теме реферата. Доклад рассчитан на 5 минут, сопровождается слайдами (не более 15 штук)

5. Методические указания по процедуре оценивания

	Оценочные мероприятия	Процедура проведения оценочного мероприятия и необходимые методические указания
1.	Входной контроль	Входной контроль проводится в начале выполнения практической работы по новой теме. Входной контроль не оценивается баллами. Его цель – проверить, усвоил ли студент материал предыдущей темы. Студент выполнил задание верно – в журнал ставится «плюс», не справился с заданием – «минус». В последнем случае выдается рекомендация вернуться к изучению этой темы.
2.	Индивидуальные домашние задания (расчётно-графические работы)	Для каждого ИДЗ (расчётно-графической работы) разработаны критерии оценивания. Например, для **ИДЗ 5 «Проектирование горизонтальной строительной площадки»** разработаны критерии оценивания и сведены в таблицу 1.

Таблица 1

Чертежи	НЕТ ошибок – 3 балла	До 3-х ошибок – 2 балла	3 и более ошибок – 1 балл	Более 5-ти ошибок – 0 баллов
Расчёты	НЕТ ошибок – 3 балла	До 3-х ошибок – 2 балла	3 и более ошибок – 1 балл	Более 5-ти ошибок – 0 баллов
Качество выполнения пояснительной записки	Использованы графические и текстовые редакторы, текст пояснительной записки полный, оригинальный – 3 балла	Использованы графические и текстовые редакторы, текст пояснительной записки очень краткий, неоригинальный 2 балла	Рукописный вариант – 1 балл	

	Оценочные мероприятия	Процедура проведения оценочного мероприятия и необходимые методические указания

Защита	Уверенно отвечает на вопросы – 3 балла	Уверенно отвечает на вопросы – 3 балла	Недостаточно точно отвечает на вопросы по работе – 1 балл	Не отвечает на вопросы по выполнению работы
Своевременность представления работы	работа сдана на проверку своевременно – 3 балла	работа сдана на проверку с небольшим опозданием (на 1-2 недели) – 1 балл	работа сдана на проверку с опозданием на 3-4 недели – 1 балл	работа сдана на проверку значительно позже установленного срока – 0 баллов
Всего	15 баллов	10 баллов	5 баллов	0 баллов

ИДЗ 1 «Решение задач по топографической карте»

Каждый билет включает четыре вопроса. Баллы за вопросы начисляются в следующем порядке. Первый вопрос – линейные измерения – 2 балла. Второй вопрос – определение координат – 4 балла. Третий вопрос – определение по карте углов ориентирования – 5 баллов. Четвёртый вопрос – задача на пересчёт углов – 4 балла. Максимальные баллы за каждый вопрос начисляются согласно «Рекомендуемой шкале для отдельных оценочных мероприятий входного и текущего контроля». Также при оценивании всех задач учитывается наличие и качество чертежей, аккуратность записей, правильность промежуточных расчётов и итогового ответа.

ИДЗ 2 «Построение профиля местности по топографической карте»

Критерий	**0 баллов**	**1 балл**	**2,0 балла**
Своевременность представления работы	работа сдана на проверку значительно позже установленного срока	работа сдана на проверку с опозданием на 2-3 недели	работа сдана на проверку своевременно
Правильность построения профиля	Профиль построен с ошибками (более 3х в сумме) – взято недостаточно точек,	Профиль построен с некоторыми ошибками (до 3х в сумме) – взято недостаточно точек, или	Профиль построен верно – взято достаточно точек, высоты точек

	Оценочные мероприятия	Процедура проведения оценочного мероприятия и необходимые методические указания

		или высоты точек рассчитаны с ошибками, или выбран неверный масштаб	высоты точек рассчитаны с ошибками, или выбран неверный масштаб	рассчитаны без ошибок, выбран верный масштаб
Правильность оформления профиля		Оформление профиля не соответствует требованиям	В оформлении профиля имеются ошибки	оформление профиля соответствует требованиям
Защита		Недостаточно точно отвечает на вопросы по работе	Уверенно отвечает на вопросы	Уверенно отвечает на вопросы
		0 баллов	**Максимум 4 балла**	**Максимум 8 балла**

ИДЗ 3 «Обработка результатов теодолитной съёмки»

Чертежи	НЕТ ошибок – 2 балла	До 3-х ошибок – 1,5 балла	3 и более ошибок – 1 балл	Более 5-ти ошибок – 0 баллов
Расчёты	НЕТ ошибок – 2 балла	До 3-х ошибок – 1,5 балла	3 и более ошибок – 1 балл	Более 5-ти ошибок – 0 баллов
Качество выполнения пояснительной записки	Использованы графические и текстовые редакторы, текст пояснительной записки полный, оригинальный – 3 балла	Использованы графические и текстовые редакторы, текст пояснительной записки очень краткий, неоригинальный – 2 балла	Рукописный вариант – 1 балл	
Защита	Уверенно отвечает на вопросы – 3 балла	Уверенно отвечает на вопросы – 2 балла	Недостаточно точно отвечает на вопросы по работе 1 балл	Не отвечает на вопросы по выполнению работы

	Оценочные мероприятия	Процедура проведения оценочного мероприятия и необходимые методические указания

Всего	10 баллов	7 баллов	4 балла	0 баллов

ИДЗ 4 «Обработка результатов технического нивелирования»

Чертежи	НЕТ ошибок – 1,5 баллов	До 3-х ошибок – 1 балла	3 и более ошибок – 0,5 балл	Более 5-ти ошибок – 0 баллов
Расчёты	НЕТ ошибок – 1,5 баллов	До 3-х ошибок – 1 балла	3 и более ошибок – 0,5 балл	Более 5-ти ошибок – 0 баллов
Качество выполнения пояснительной записки	Использованы графические и текстовые редакторы, текст пояснительной записки полный, оригинальный – 2 баллов	Использованы графические и текстовые редакторы, текст пояснительной записки очень краткий, неоригинальный – 1,5 балла	Рукописный вариант – 1 балл	
Защита	Уверенно отвечает на вопросы – 2 балла	Уверенно отвечает на вопросы – 1,5 балла	Недостаточно точно отвечает на вопросы по работе 1 балл	Не отвечает на вопросы по выполнению работы
Всего	7 баллов	5 баллов	3 баллов	0 баллов

3. ИДЗ по электронному курсу

ИДЗ Составление «Эссе-конспекта» по теоретическому материалу (Электронный курс)

Критерий	**0 баллов**	**0,4 балла**	**0,6 баллов**
Своевременность представления работы	работа сдана на проверку значительно позже	работа сдана на проверку с опозданием на 2-3 недели	работа сдана на проверку своевременно

<table>
<tr><th></th><th>Оценочные мероприятия</th><th>Процедура проведения оценочного мероприятия и необходимые методические указания</th></tr>
<tr><td></td><td></td><td>
<table>
<tr><td></td><td>установленного срока</td><td></td><td></td></tr>
<tr><td>Полнота раскрытия темы</td><td>тема не раскрыта</td><td>тема раскрыта не полностью</td><td>тема раскрыта</td></tr>
<tr><td>Правильность оформления реферата</td><td>объём и/или оформление не соответствует требованиям</td><td>объем и/или оформление текста характеризуются незначительным отклонением от требований</td><td>объем и оформление текста строго соответствуют требованиям</td></tr>
<tr><td>Грамотность</td><td>в эссе много грамматических и стилистических ошибок</td><td>в эссе присутствуют грамматические и стилистические ошибки</td><td>эссе выполнено грамотно, без ошибок</td></tr>
<tr><td>Проверка на плагиат</td><td>Более 50%</td><td>25-50 %</td><td>менее или равно 25 %</td></tr>
<tr><td></td><td>0 баллов</td><td>Максимум 2 балла</td><td>Максимум 3 балла</td></tr>
</table>

ИДЗ «Составление и решение кроссвордов» (Электронный курс)

За составление и решение кроссворда студент получает 3 балла при условии выполнения следующих критериев:
1. Количество слов в кроссворде 10-15.
2. Корректность сформулированных заданий.
3. Соответствие заданной тематике.
4. Верное решение кроссворда (вторая часть задания).
Если кроссворд не соответствует критериям, то преподаватель в отзыве сообщает студенту о необходимости его доработки.
</td></tr>
<tr><td>4.</td><td>Тестирование</td><td>Тестирование – одна из форм Рубежного контроля.
Один вариант задания включает 25 тестовых вопросов различной формы – с открытым ответом, множественный выбор, на соответствие и др. Каждый правильный ответ имеет вес в баллах. При проверке баллы за правильные ответы суммируются. Максимальная оценка за тест – 15 баллов</td></tr>
</table>

<table>
<tr><th></th><th>Оценочные мероприятия</th><th>Процедура проведения оценочного мероприятия и необходимые методические указания</th></tr>
<tr><td>5.</td><td>Контрольная работа
(рубежный контроль)</td><td>Контрольная работа – одна из форм Рубежного контроля.
Контрольная работа рассчитана на 45 минут. Каждый билет включает два вопроса – теоретический и практический. Баллы за оба вопроса начисляются в равных долях.
Максимальные баллы за теоретический и практический вопросы начисляются согласно «Рекомендуемой шкале для отдельных оценочных мероприятий входного и текущего контроля».
При оценивании задачи учитывается наличие и качество чертежа, аккуратность записей, правильность промежуточных расчётов и итогового ответа. Максимальная оценка – 15 баллов.</td></tr>
<tr><td>6.</td><td>Семинар</td><td>Семинар проводится в виде опроса. Вопросы выдаются студентам заранее, примерно за 3-4 недели.
На вопросы студенты отвечают с места, пользуясь своими конспектами. Преподаватель оценивает ответы согласно «Рекомендуемой шкале для отдельных оценочных мероприятий входного и текущего контроля». Максимальная оценка за семинар – 5 баллов.</td></tr>
<tr><td>7.</td><td>Реферат</td><td>Реферат оценивается по следующим критериям:
<table>
<tr><th>Критерий</th><th>0 баллов</th><th>0,5 балла</th><th>1 балл</th></tr>
<tr><td>Своевременность представления работы</td><td>работа сдана на проверку значительно позже установленного срока</td><td>работа сдана на проверку с опозданием на 2-3 недели</td><td>работа сдана на проверку своевременно</td></tr>
<tr><td>Полнота раскрытия темы</td><td>тема не раскрыта</td><td>тема раскрыта не полностью</td><td>тема раскрыта</td></tr>
<tr><td>Правильность оформления реферата</td><td>объём и/или оформление не соответствует требованиям</td><td>объем и/или оформление текста характеризуются незначительным отклонением от требований</td><td>объем и оформление текста строго соответствуют требованиям</td></tr>
<tr><td>Грамотность</td><td>в тексте много грамматических и стилистических ошибок</td><td>в тексте присутствуют грамматические и стилистические ошибки</td><td>текст написан грамотно, без ошибок</td></tr>
<tr><td>Проверка на плагиат</td><td>Более 50%</td><td>25-50 %</td><td>менее или равно 25 %</td></tr>
<tr><td></td><td>0 баллов</td><td>Максимум 2,5 балла</td><td>Максимум 5 балла</td></tr>
</table>
Максимальные баллы начисляются согласно «Рекомендуемой шкале для отдельных оценочных</td></tr>
</table>

	Оценочные мероприятия	Процедура проведения оценочного мероприятия и необходимые методические указания
		мероприятий входного и текущего контроля». Общая оценка за реферат – 5 баллов
8.	Доклад и презентация	На второй конференц-неделе студент может получить дополнительные 5 баллов, выступив с докладом и презентацией. Оценка доклада и презентации проводится по следующим критериям

№	Критерий		Максимальное количество баллов
1	Решение коммуникативной задачи – умение строить вступительную, основную, заключительную части	Чёткая структура 0,1; 0,2; 0,3; 0,4	1
		Языковое оформление связей – 0,1; 0,2; 0,3	
		Соответствие высказываний заданию – 0,1; 0,2; 0,3	
2	Умение учитывать языковые особенности устного выступления	Понимание не затруднено, злоупотребления записями нет – 1	1
		Понимание затруднено – 0,5	
		Чрезмерное использование записей – 0	
3	Использование визуальных опор (умение соотносить фрагмент с содержанием выступления		1
4	Взаимодействие с аудиторией	Умение отвечать на вопросы – 0,1; 0,2; 0,3; 0,4; 0,5	1
		Умение вести дискуссию – 0,1; 0,2; 0,3; 0,4; 0,5	
5	Произношение	Речь понятна, фонетические ошибки отсутствуют – 0,5	1
		Все звуки в потоке речи в	

		большинстве случаев произносятся внятно – 0,5	
		Речь плохо воспринимается на слух – 0	
6	Общее впечатление	Отлично – 5	5
		Хорошо – 4	
		Удовлетворительно – 3	
		Неудовлетворительно – 2	
		ИТОГО:	5